体積　1

年　　組　　番

氏名

次の立体の体積を求めよ。

①

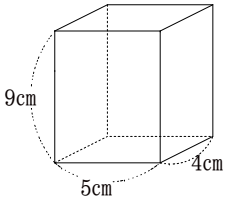

②

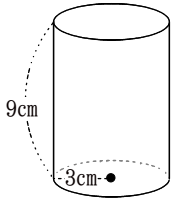

③

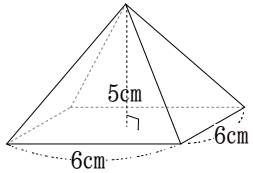

④

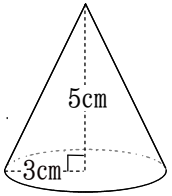

⑤

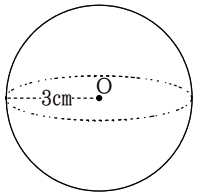

体積　2

年　　組　　番

氏名

次の立体の体積を求めよ。

①

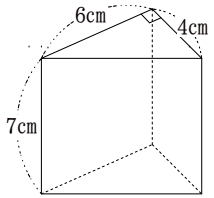

②

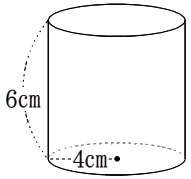

③

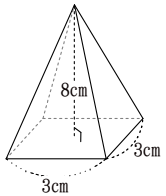

④

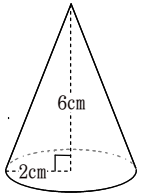

⑤

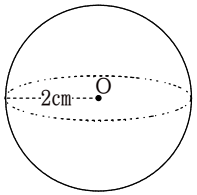

体積 3

年　　組　　番

氏名

次の立体の体積を求めよ。

①

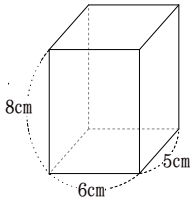

②

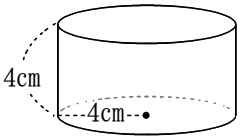

③

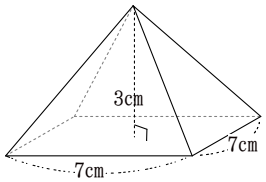

④

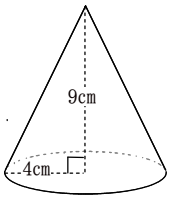

⑤

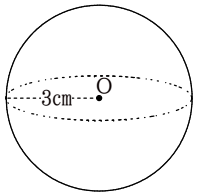

体積 4

年　　組　　番

氏名

次の立体の体積を求めよ。

①

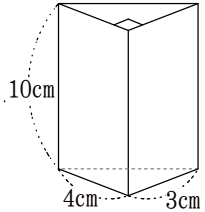

②

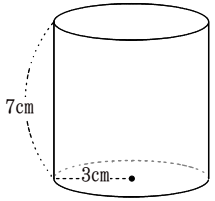

③

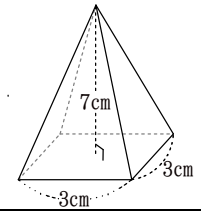

④

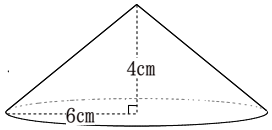

⑤

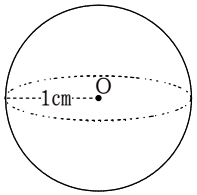